GUARDIAN HIGH SCHOOL & JR. COLLEGE

SECOND SEMESTER EXAMINATION (2023- 2024)

STD- VIII **COMPUTER** **Marks- 40**

Date: - 3 / 4/2024 **Time- 2 hrs.**

Q.1) Fill in the blanks **(5)**

I. _____ sites allow users to share ideas activities, events and interests within their individual networks.

II. Computer viruses are formed with pieces of _____ data.

III. In _____ chart data is represented by a slice of the circular disk which looks like pizza.

IV. _____function returns current date.

V. _____function is used to find the average of numbers.

Q.2) Multiple Choice Questions: **(5)**

I. *If you think your computer has a virus, a good first step in solving the problem would be to:*

a) Reformat the hard drive

b) Do nothing

c) Run a virus scan

d) Destroy the computer

II. Which of the following may be an indication has been infected by a virus or other malware?

a) Overabundance of videos on you tube.

b) Poor scores on quizzes.

c) Computer runs very slowly.

d) Excessive number of emails.

III. *I want to add cells value from C5:C70, and show output of this addition in cell A3. Which formula should I use?*

a) Write in cell A3, =SUM (C5:C70)

b) Write in cell A3, =ADD

c) Write in cell A3, C5+C6+C7+C8+C9

d) Write in cell A3, =add C5 TO C70

IV. What is Virus?

a) It is hardware b) It is a system software

c) It is a computer program d) It is a windows tool

V. Which of the following terms does not refer to a potentially harmful computer program?

a) Root kit b) Hardware c) Adware d) Spyware

Q.3) State whether the given statement is True or False **(5)**

I. Computer viruses are programs which are written by programmers with malicious intent. ____
II. Maximum function finds the lowest value from given set of values. ____
III. =NETWORKDAYS () function counts the number of working days. ___
IV. A trojan horse virus travels as an attachment to E-mail messages. ____
V. A computer virus, much like a flu view is designed to spread from, host to host and has the ability to replicate itself.___

Q.4) Who Am I: **(5)**

I. I am an unregistered user of the forum.
II. I am the person who owns or runs a blog.
III. I am a collection of posts, usually displayed from oldest to latest.
IV. I can be useful for anyone doing business online, both in terms of reading the content and actively participating in the discussions.
V. I can make forum-wide announcements, or change the appearance of a forum

Q.5) Name the Following: **(10)**

I. *Any four types of charts.*
II. *Any four Antivirus software.*
III. *Any two Biological Viruses.*
IV. *Any four types of Bar Chart.*
V. *Any four options available on Layout Tab.*

Q.6) Answer the Following Questions (any 5) **(10)**

I. *What is Social Networking?*
II. *What is Anti-Virus?*
III. *What is Function Library?*
IV. *What is a Formula?*
V. *Write any four methods to protect your computer from virus?*
VI. *Write about Instagram?*

GUARDIAN HIGH SCHOOL & JR. COLLEGE
SECOND SEMESTER EXAM (2023 - 24)

Std - VIII | HINDI | Marks - 50

Date - 01/ 04/2024 | Time - 2hr.

प्रश्न १] निम्नलिखित गद्यांश परिच्छेद पढ़कर प्रश्नों के उत्तर लिखिए।

रमन की 'वर्षगाँठ' की बात तो मैं कभी भूल ही नहीं सकता । सबसे पहले उसने मुझे ही बताया था कि अगले महीने उसकी वर्षगाँठ है। मैं अंदर-बाहर एकदम खुशी से किलकता घर पहुँचा था। मैं शायद रमन से भी ज्यादा बेसबी से उसकी वर्षगाँठ का इंतजार कर रहा था, क्योंकि रमन ने अपनी वर्षगाँठ की तैयारियों का जो चित्र खींचा था, उसने मुझे पूरे एक महीने से बेचैन कर रखा था ।

लेकिन उस दिन पिता जी ने मुझे एकदम डपट दिया "नहीं जाना है ।" मैंने जोर-जोर से लड़ना, जिद मचाना और रोना-चिल्लाना शुरू कर दिया। गुस्से में पिता जी ने एक भरपूर थप्पड़ गालों पर जड़ दिया। गाल पर लाल निशान उभर आए। उस दिन पहली बार माँ ने मेरे गालों पर उँगलियाँ फेर रो पड़ी थीं और पिता जी से लड़ पड़ी थीं। पिता जी को भी शायद पछतावा हुआ था। माँ ने मेरा मुँह धुलाया, गाल पर दवा लगाई और बाजार से बिस्कुट का एक डिब्बा मँगाकर पिता जी के साथ रमन के घर भिजवा दिया।

रमन के पापा दरवाजे पर ही मिल गए थे। खूब खुश होकर उन्होंने रमन को बुलाया। फिर उनकी दृष्टि गालों पर पड़ी। पिता जी जल्दी से बोले, "आते-आते सीढ़ियों से गिर गया....f पर मैंने कहा, "तुम्हारे दोस्त का जन्मदिन है, जरूर जाओ।"

मेरा दिमाग गुस्से से पागल हो गया। मन किया, जोर से चीख पड़ूँ । रमन के पापा के सामने ही कि - ये झूठे, मक्कार और निर्दयी हैं, मुझे पीटकर लाए हैं और यहाँ झूठ बोल रहे हैं। बोला कुछ नहीं, बस गुस्से से उन्हें घूरता रमन की उँगली पकड़े अंदर चला गया ।

अंदर जाकर तो मुझे लगा कि मैं लाल परी के जादुई देश में आ गया हूँ । ढेर-के-ढेर झूलते रंग-बिरंगे गुब्बारे, रिबंस, प्रेजेंट्स, ट्रॉफियाँ- गुलदस्ते-सा सज्जा, उल्लास से हमेशा हँसते-से उसके मम्मी-डैडी । घर लौटकर मैंने पहला प्रश्न माँ से यही किया- 'तुम और पिता जी मेरा जन्मदिन क्यों नहीं मनाते ?'

प्रश्न अ) आकृति पूर्ण कीजिए। (२)

लाल परी के जादुई देश की विशेषताएँ

आ) निम्नलिखित प्रश्नों के उत्तर लिखिए। (२)

i) लेखक रमन की वर्षगांठ का इंतजार कैसे कर रहा था ?

ii) पिताजी ने लेखक के गालों पर क्या जड़ दिया ?

इ) स्वमत लिखिए

i) आर्थिक विषमता का बच्चो पर प्रभाव इस विषय पर अपने विचार स्पष्ट कीजिए।. (२)

प्रश्न.२] निम्नलिखित गद्यांश परिच्छेद पढकर दी गई सूचनाओ के अनुसार कृतियाँ कीजिए ।

पेड़ : अरे भाई, अधिक बच्चे होने के कारण परिवार में दुख तो आएगा ही, पर तुम कितने बदल गए हो ! तुम यह भी भूल गए कि मैं ही तुम्हें जीने के लिए शुद्ध हवा, पानी और भोजन, सभी कुछ देता हूँ ।

लकड़हारा : यह तो तुम्हारा काम है। इसमें उपकार की क्या बात है ।

पेड़ : मैंने कब कहा उपकार है भाई। पर यह तो तुम अच्छी तरह जानते हो कि बिना हवा के मनुष्य जिंदा नहीं रह सकता । उसे साँस लेने के लिए शुद्ध हवा तो चाहिए ही और हवा को शुद्ध करने का काम मैं ही करता हूँ।

लकड़हारा : ठीक है पर मेरे सामने भी तो समस्या है।

पेड़ : यदि तुम हमें काटते रहे, तो ये बेचारे वन्य पशु कहाँ जाएँगे ? क्या तुम अपने स्वार्थ के लिए उनका घर उजाड़ दोगे ?

लकड़हारा : तो फिर क्या मैं अपना घर उजाड़ दूँ ?

पेड़ : मेरा मतलब यह नहीं है। यदि तुम इसी तरह हमें काटते रहे, तो अच्छी वर्षा कैसे आएगी और एक दिन...

लकड़हारा : तुम्हारी बात तो ठीक है पर अब तुम्हीं बताओ, मैं क्या करूँ ?

पेड़ : कम-से-कम अपने हाथों अपने ही पैरों पर कुल्हाड़ी तो मत मारो । कभी हरा-भरा पेड़ मत काटो । उन्हें अपने बच्चों के समान पालो, ताकि चारों ओर हरियाली छाई रहे । (लकड़हारा हामी भरता है। उसी समय परदा

अ) आकृती पूर्ण कीजिए । (२)

पेड़ के उपयोग

आ) निम्नलिखित प्रश्नों के उत्तर लिखिए । (२)

i) पेड़ों की कटाई के दुष्परिणाम लिखिए ?

ii) पेड़ हमें कौन- सा संदेश देते हैं ?

इ) 'ईमानदारी एक अच्छा गुण है' इस विषय पर अपने विचार लिखिए । (२)

प्रश्न ३] निम्नलिखित पद्यांश पढ़कर प्रश्नों के उत्तर लिखिए ।

कलाकार-कवि वर्ण-वर्ण को भाव तूलि से रच सम्मोहन जब अरूप को नया रूप दे भरते कृति में जीवन स्पंदन नहीं प्रार्थना इससे प्रियतर !	सत्य-निष्ठ, जन-भू प्रेमी जब मानव जीवन के मंगल हित कर देते उत्सर्ग प्राण निज भू-रज को कर शोणित रंजित नहीं प्रार्थना इससे बढ़कर !	चख-चख जीवन मधुरस प्रतिक्षण विपुल मनोवैभव कर संचित, जन मधुकर अनुभूति द्रवित जब करते भव मधु छत्र विनिर्मित नहीं प्रार्थना इससे शुचितर !

प्रश्न.२] निम्नलिखित गद्यांश परिच्छेद पढकर दी गई सूचनाओ के अनुसार कृतियाँ कीजिए ।

पेड़ : अरे भाई, अधिक बच्चें होने के कारण परिवार में दुख तो आएगा ही, पर तुम कितने बदल गए हो ! तुम यह भी भूल गए कि मैं ही तुम्हें जीने के लिए शुद्ध हवा, पानी और भोजन, सभी कुछ देता हूँ ।

लकड़हारा : यह तो तुम्हारा काम है। इसमें उपकार की क्या बात है।

पेड़ : मैंने कब कहा उपकार है भाई। पर यह तो तुम अच्छी तरह जानते हो कि बिना हवा के मनुष्य जिंदा नहीं रह सकता । उसे साँस लेने के लिए शुद्ध हवा तो चाहिए ही और हवा को शुद्ध करने का काम मैं ही करता हूँ।

लकड़हारा : ठीक है पर मेरे सामने भी तो समस्या है।

पेड़ : यदि तुम हमें काटते रहे, तो ये बेचारे वन्य पशु कहाँ जाएँगे ? क्या तुम अपने स्वार्थ के लिए उनका घर उजाड़ दोगे ?

लकड़हारा : तो फिर क्या मैं अपना घर उजाड़ दूँ ?

पेड़ : मेरा मतलब यह नहीं है। यदि तुम इसी तरह हमें काटते रहे, तो अच्छी वर्षा कैसे आएगी और एक दिन...

लकड़हारा : तुम्हारी बात तो ठीक है पर अब तुम्हीं बताओ, मैं क्या करूँ ?

पेड़ : कम-से-कम अपने हाथों अपने ही पैरों पर कुल्हाड़ी तो मत मारो । कभी हरा-भरा पेड़ मत काटो । उन्हें अपने बच्चों के समान पालो, ताकि चारों ओर हरियाली छाई रहे ! (लकड़हारा हामी भरता है। उसी समय परदा

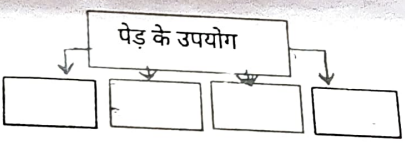

अ) आकृती पूर्ण कीजिए । (२)

आ) निम्नलिखित प्रश्नों के उत्तर लिखिए। (२)

i) पेड़ों की कटाई के दुष्परिणाम लिखिए ?

ii) पेड़ हमें कौन- सा संदेश देते हैं ?

इ) 'ईमानदारी एक अच्छा गुण है' इस विषय पर अपने विचार लिखिए । (२)

प्रश्न ३] निम्नलिखित पद्यांश पढ़कर प्रश्नों के उत्तर लिखिए।

कलाकार-कवि वर्ण-वर्ण को भाव तूलि से रच सम्मोहन जब अरूप को नया रूप दे भरते कृति में जीवन स्पंदन नहीं प्रार्थना इससे प्रियतर !	सत्य-निष्ठ, जन-भू प्रेमी जब मानव जीवन के मंगल हित कर देते उत्सर्ग प्राण निज भू-रज को कर शोणित रंजित नहीं प्रार्थना इससे बढ़कर !	चख-चख जीवन मधुरस प्रतिक्षण विपुल मनोवैभव कर संचित, जन मधुकर अनुभूति द्रवित जब करते भव मधु छत्र विनिर्मित नहीं प्रार्थना इससे शुचितर !

प्रश्न अ) कलाकार और कवि किस प्रकार अपने कृति को जीवन प्रदान करते हैं ? (२)

आ) हमें किन लोगों की प्रार्थना करनी चाहिए ? (२)

इ) सत्य और निष्ठावान लोग अपनी भूमि के लिए किस तरह कार्य करते हैं ? (२)

प्रश्न ४] निम्नलिखित जानकारी के आधार पर पत्र लेखन कीजिए। (३)

अ) रमा / रमेश देसाई , अशोक निवास ,गोरेगांव, मुंबई से प्रधानाचार्य , विवेक विद्यालय , गोरेगाव, मुंबई को एक दिन की छुट्टी के लिए प्रार्थना पत्र लिखती / लिखता है।

प्रश्न ५] निम्नलिखित जानकारियों के आधार पर विज्ञापन तैयार कीजिए। (४)

अ)' आनंद पुस्तक मेला ' स्थल , जगह , संपर्क , दिनांक समय पर आधारित मुद्दों पर एक विज्ञापन तैयार कीजिए।

प्रश्न ६] निम्नलिखित सूचना के अनुसार कृतियाँ कीजिए ।

अ) निम्नलिखित वाक्य पढ़कर उचित विराम चिन्ह लगाइए। (२)

i) अहा कितनी ठंडी छाया है

ii) राजा ने कहा अब मैं निश्चिंत हो गया ।

आ) निम्नलिखित शब्दों के विरुद्धार्थी शब्द लिखिए। (१)

i) चंचल × _____ ii) शीतल × _____

इ) निम्नलिखित शब्दों के समानार्थी शब्द लिखिए। (१)

i) सहयोग - _____ ii) तालीम - _____

ई) निम्नलिखित मुहावरे का अर्थ लिखकर वाक्य में प्रयोग कीजिए। (२)

i) माथा झुक जाना -_____

उ) निम्नलिखित वाक्य के काल पहचानकर लिखिए। (१)

i) आकाश में सितारे टिमटिमा रहे थे ।

प्रश्न ७] i)अपने विद्यालय में आयोजित ' विज्ञान प्रदर्शनी ' का रोचक वृतांत लिखिए। (३)

(वृतांत में स्थल , कल , और घटना का उल्लेख होना अनिवार्य है।)

प्रश्न ८] निम्नलिखित मुद्दों के आधार पर कहानी लिखिए। (५)

[एक बहेलिया - खेत में जाल बिछाना- जाल पर अनाज के दाने बिखेरना - दूर छिपकर बैठना - आकाश में कबूतरों का झुंड - दाने देखकर कबूतरों का नीचे आना - जाल में फँसना - पछतावा - बूढ़े कबूतर की तरकीब - सभी कबूतरों को एक साथ उड़ने का इशारा - कबूतरों का जाल लेकर उड़ जाना - बहेलिया हक्का बक्का - मित्र चूहे द्वारा जाल का काटना - सीख ।]

प्रश्न ९] निम्नलिखित विषय पर निबंध लिखिए । (कोई एक) (५)

i) ' स्वच्छ भारत ' अभियान में आपका योगदान

ii) पुस्तक की आत्मकथा

iii) यदि बरसात न हो.....

प्रश्न १०] सूचना के अनुसार कृतियाँ कीजिए।

अ) निम्नलिखित वाक्यों में से कारक पहचान कर उसका भेद लिखिए। (१)

i) मोहन लकड़ी से मेज बनता है ।

आ) निम्नलिखित अव्यय का वाक्य में प्रयोग कीजिए। (१)

i) और -

इ) निम्नलिखित वाक्य में सूचना के अनुसार काल परिवर्तन कीजिए। (१)

i) वह उसकी मनुष्यता की निशानी है। (अपूर्ण भूतकाल)

ई) निम्नलिखित वाक्य को अर्थ के अनुसार भेद पहचानकर लिखिए। (१)

i) मनुष्य की चरितार्थता प्रेम में नहीं है।

उ) निम्नलिखित वाक्यों का रचना के आधार पर भेद पहचान कर लिखिए । (१)

i) राजा का रथ आया और वह उस पर सवार हो गया।

****

GUARDIAN HIGH SCHOOL & JR. COLLEGE

II SEMESTER EXAMINATION (2023-2024)

Std- VIIIA/B | Mathematics | Marks- 50

Date- 02/04/2024 | Time-2 hr.

Q1.Solve the following (10 m)

I.

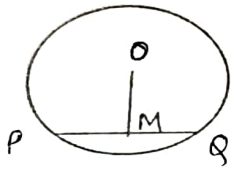

In the figure ,if l(PM) = 4 then l(PQ) = _____ 1M

II. The Euler formula is _____ 1M

III.If the radius of the circle is 21 cm then the area of the circle is _____ 1M

IV.The compound interest on 9000rs invested for 2 years at the rate of 10 p.c.p.a is _____ 1M

V.We can express the correspondence between the vertices of any two triangles in _____different way .(six/infinite) 1M

VI Form an equation ."Eleven less than four times a number is equal to five." 1M

VII What is the mean of 1,2,3,4,5,6,7? _____ 1M

VIII.If the radius of cylinder of the base is 2.8cm and its height is 5.5 cm then find it's 3M

a) Curved surface area

b) Total surface area

Q2.Solve the following 6M

I. $2p^2 \times 3p^2 =$ _____ 1M

II. Divide $-45x^2 \div -5x^2 =$ _____ 2M

III. $a^4+24a-10a^2 \div a+4$. Write quotient and remainder 3M

Q3.Solve the following questions

i.Decide whether these values are solution of the given equation 5M

$x - 4 = 3$, $x = -1, 7$

ii.Solve $5(1-2x) = 9(1-x)$ 2M

iii.Find x 2M

$$\frac{180+257+x}{3} = 230$$

Q4.Solve the following questions 1M

i. 7M

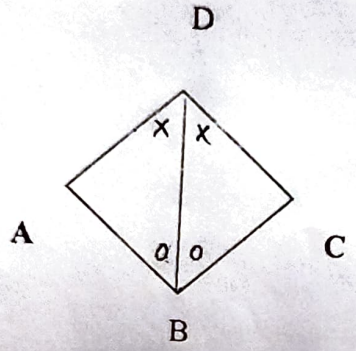

1M

$\Delta ADB \cong \Delta CDB$ by ____test

ii. 3M

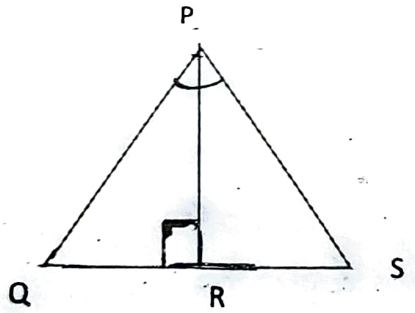

$\angle PQR \leftrightarrow \angle$_____

$\angle PRQ \leftrightarrow \angle$_____

$\angle RPQ \leftrightarrow \angle$_____

iii.

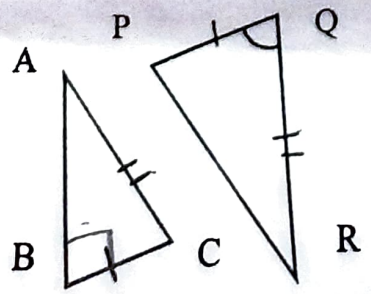

Observe the figure and complete the given boxes 3M

A↔ ☐ B↔ ☐ C↔ ☐

or

iii.Complete the table 3M

Age of students in years (x_i)	No of student frequency (f_i)	$f_i \times x_i$
11	16	176
12	[ ]	120
13	12	156
14	[ ]	28
	N= [ ]	$\Sigma f_i \times x_i$= [ ]

Q5.Solve the following

i. Find semi perimeter if in a triangle its sides are 60cm ,60 cm and 96cm . 4M

ii. A principal amount to Rs 13924 in 2 years by compound interest at 18p.c.p.a . 1M
Find the principal

or

ii.a)Measure of complete circle is _____(360° /180°) 3M

b)Measure of semicircle is _____(360° /180°) 3M

c). diameter of a circle divides circle into two _____(minor arcs /semicircle)

Q6.Solve the following (any 3) 9M

i.

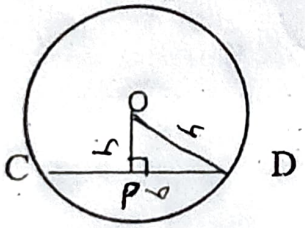

Radius of a circle with centre is 25 cm .Find the distance of a chord from the centre if length of the chord is 48 cm . 3M

ii.

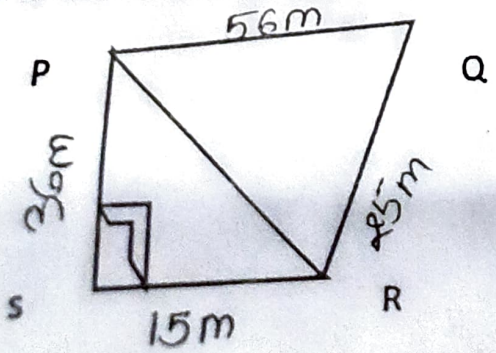

Look at the measures shown in the adjacent figure and find the ■PQRS 3M

iii.Complete the following activity to solve the questions 3M

I am rectangle

my length is 7cm more than breadth

my perimeter is 114cm

let breadth be x cm ,my length is [ ] cm

perimeter = 2 ([ ] + [ ])

114 = 2 (x+7) + x

length = [ ] cm breadth = [ ] cm

iv..lengths of the diagonal of a rhombus are 15 cm and 24 cm .Find its area 3M

Solution :Area of rhombus : [ ] x _____(write formula)

: $\frac{1}{2}$ x d_1 x d_2

: $\frac{1}{2}$ x _____ x _____(substitute the value)

: _____

Q7.On the construction work of a flyover bridge there were 320 workers initially. The number of workers were increased by 25 % every year. Find the number of workers after 2 years. 2M

Solution:-

Number of workers at the start of work (P) = 320.
Rate of increase (R) = 25 p.c.p.a.
Time period (N) = _____.
Number of Workers after 2 Years (A) = ?

A= ..... write the formulae

$= 320 (1 + \frac{25}{100})^2$

$= 320 \times \frac{125}{100} \times \frac{125}{100}$

A = [ ]

There will be [ ] workers after 2 years .

Q8.Solve the following

i. Two chords AB and CD are congruent .m(arc AB) = 110° then the central angle of chord CD ? 7M

ii.

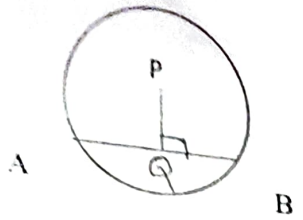

In a circle with center P, chord AB is drawn of length 23cm, seg PQ ⊥chord AB, then find l(QB). 1M

Solution: l (AB) = 13cm 2M

Seg PQ ☐ Chord AB. [Given] ☐

We know that the perpendicular drawn from centre of the circle to the chord bisects the chord.

l (QB) = ☐

= ½ x 13

= ☐

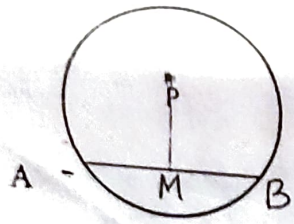

iii The length of a chord of a circle of 16.8cm, radius is 9.1cm. Find its distance from the centre. (3M)

Solution:

Given: 1) A circle with centre P.

2) seg PM chord AB, point M lies on seg AB

3) Radius = PA = 9.1cm

4)AB= _____

To find: PM

Seg PM ⊥ chord AB

$L(AB)=\frac{1}{2}$ x 16.8 .....(perpendicular drawn from the centre bisect the chord)

l(AM) = ½ x 16.8cm = 8.4cm

In ΔPMA, ∠ PMA = 90°

$PA^2=PM^2+MA^2$..... (_____)mention the reason

$PM^2=(9.1)^2+(8.4)^2$

$PM^2=12.25$

PM=_____

Distance of the chord from the centre is _____cm.

iv.

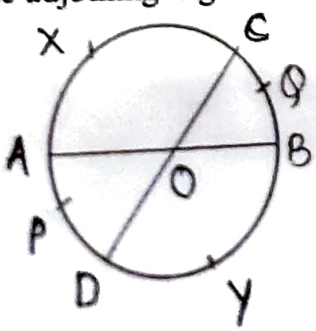

In the adjoining figure .Diameter AB and CD intersect at O (2M)

a.Write the 2 pairs of congruent arcs ?_____

b.State the major arc corresponding to minor arc AXC ?_____

GUARDIAN HIGH SCHOOL & JR. COLLEGE

SECOND SEMESTER EXAM (2023-2024)

Std- VIII

English

Date- 28 /03/2023

Marks- 50

Time- 2 hrs.

SECTION I: TEXTUAL PASSAGE

Q1.A. Read the following passage and answer the following questions: (08)

Surgery dates back to as early as 600 BC. 'Sushruta Samhita' is one of the oldest works in the world dealing with surgery. It indicates that Sushruta was probably the first surgeon to perform surgical operations (plastic surgery). Later, some ancient surgeons performed tooth extraction and bloodletting.Major surgery could not develop for centuries because of lack of knowledge and technology. The doctors had to cut open the part of the body that was not healthy, remove it or set right that part. This would involve a lot of pain to the patient. General anaesthetics like ether or chloroform developed only from mid - nineteenth century making painless surgical operations possible and successful. Modern techniques are used nowadays for anaesthesia. General anaesthesia benumbs the whole body, and it is used for surgery of any region of the body. For local anaesthesia, local anaesthetics are injected into the surgical spot or an area near nerves.

1. **Fill in the blanks with words from the extract :**
   a) Ancients surgeons performed _____ and _____
   b) General anaesthetics has made painless surgery operations _____ and _____.
2. Which is one of the oldest books dealing with surgery ?
3. What does general anaesthesia do to whole body ?
4. **Pick out the words from the extract that mean the following :**
   a) Total dramatic change
   b) Draining out blood
5. Sushruta was probably the first surgean .**(Add a question tag)**
6. Why did doctors begin to use anaesthesia ?

SECTION II: NON-TEXTUAL PASSAGE

B. Read the following passage and answer the following questions: (08)

Getting up early gives many benefits. It gives good start. In the early morning, the mind is fresh. There are few disturbances. So the work done at that time is generally well done. The early riser also finds time to take some exercise in the fresh morning air. This exercise supplies him with a fund of energy. It will last until the evening. By beginning so early, he knows that he has plenty of time to do all the works in time. All his works are finished in good time. He has a long interval of rest in the evening before he goes to bed.

1. **Choose the correct alternative to complete the sentence :**
   i. In the early morning, the mind is ..
   (a) disturbed
   (b) fresh
   (c) occupied
   (d) lazy

2. What does an early riser get in the morning?

5. When do we get our mind fresh ?

6. Find from the passage the word which means : advantages.

7. He has a long interval. **(Add a question tag)**

8. Give an antonym of : (a) finish (b) early

SECTION III: POETRY

Q2.A Read the extract carefully and do the activities : **(05)**

If the lion's caught a cold,
If the zebra's getting old,
If the centipede has trouble with his feet,
If the hippo's feeling ill,
If the bison's got a chill,
If the Arctic fox is suffering from heat,
If some virulent disease
Has attacked the chimpanzees,
If the tortoise hasn't stirred for several years,
If the bear's too full of buns,
If the cobra eats her sons,
If the panther has a wife who chews his ears;
If giraffes have had a tiff
And their necks are feeling stiff
If hyenas will not laugh at keepers' jokes,
If the monkey's pinched his tail,
If the rhino's looking pale,
If the elephant eats paper-bags and chokes,

If the camel hurts his hump,
If the kangaroo won't jump,
If the crocodile turns cannibal and bites,
They run away and get
That omniscient, the vet
And expect him to put everything to rights.
Profoundly I pity the vet, who must learn
Such a very great deal for his pay;
My son, I advise you most strongly to earn
Your living an easier way.
Don't attempt to attend the zoological crowd;
a far more advisable plan
Is to call yourself 'Doctor', and so be allowed
To treat the illnesses of man.
- Guy Boas

1.State whether the following statements are true or false.

(a) The poet calls the vet omniscient because he has to know everything about insects .
(b) The lion catches worm.

2. Why is it so difficult to be a successful vet ?

3. Give the rhyming words in the first two verses .

Q4. Name and explain the figure of speech :

(a) If the tortoise hasn't stirred for several years.

B. Read the extract carefully and do the activities : **(06)**

So work the honey- bees, creatures that by a rule in
nature teach .The art of order to a peopled kingdom,
They have a king and officers of sorts;
Where some, like magistrates, correct at home;
Others, like merchants, venture trade abroad;
Others, like soldiers, armed in their stings;
Make boot upon the summer's velvet buds;
Which pillage they with merry march bring home
To the tent royal of their emperor ;

Who, busied in his magesty, surveys,
The singing masons building roofs of gold,
The civil citizens kneading up the honey,
The poor mechanic porters crowding in
Their heavy burdens at his narrowgate,
The sad eyed Justice, with his surly hum,
Delivering over to executors pale
The lazy yawning drone - William Shakespeare

1. Complete the following choosing appropriate options :

i. The drone is given a death sentence because he _____

(a) killed the bees
(b) attacked the emperor
(c) does not do any work

ii. The soldier- bees carry home _____

(a) velvet buds
(b) nector looted from flowers
(c) their weapons

2. What do honey bees teach us ?

3. Read the above poem. Write an appreciation of the poem in about 12 to 15 sentences with the help of the following points. 3

Points : Title , poet ,theme /central idea, Rhyme scheme ,figures of speech ,special features ,favourite lines and why I like /dislike the poem .

SECTION IV -GRAMMAR

Q3. Do as directed : **(08)**

1. I went to _____ hospital to see Sam yesterday. **(Rewrite the sentence by filling in the blank with the correct articles)**
2. the minister said Elections will be held in MP bihar and Orissa **(Rewrite the following sentences using correct punctuation marks)**
3. *She makes dresses in her free time.* **(Frame a WH question to get the underlined part as the answer.)**
4. *Rohan lost the wallet.* **(Change the voice)**
5. *John said, 'I am very busy now.'* **(Convert the given sentence into Indirect Speech)**
6. ***Explain the meanings of the homographs given in the following sentence .***

a) *Lead the heaviest metal .*
b) Ram was in the lead role.

7. Add suitable suffix to the root word to form a new word:

(a) neighbour (b) friend

SECTION V : WRITING SKILLS

Letter writing

Q1 . A .Write a letter to your friend about the importance of learning English.

-OR

B. Write a letter to the librarian requesting her to issue you duplicate card as you have lost the original one.

Q2. A Prepare your views and counter views on the topic "Exams are a part of growing up" (05)

OR

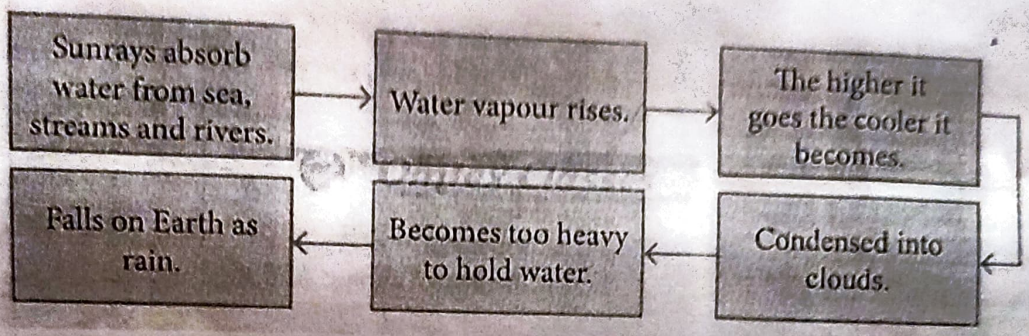

B. Information Transfer:

Transfer the information about the Water-cycle given in the flow chart into a paragraph:

Q3. A. Write a dialogue between two friends discussing about 'reading books' is a better use of time than 'watching television and mobile ' during vacations. **(05)**

OR

B. Develop a short story- within 100 words- from the given outline- Suggest a suitable title of the story- Write the moral of the story-

Son falls into bad company..... disobeys his parents ..... loses interest in studies ..... father decides to bring the son back to the right path ..... gives him a few apples ..... places a rotten apple among the good ones ..... after a few days the good apples also become rotten ..... son understands that one rotten apple spoils all the apples ..... tries to mend his ways ..... gets transformed.....

GUARDIAN HIGH SCHOOL & JR. COLLEGE

SECOND SEMESTER EXAMINATION (2023- 2024)

STD- VIII | MARATHI | Marks- 50

Date: - 30 /03/2024 | Time- 2 hrs.

लेखी चाचणी

प्र.१. खालील उतारा वाचून त्यावर आधारित दिलेल्या प्रश्नांची उत्तरे लिहा. (६)

मुंबईच्या परळ भागात एक इस्पितळ आहे. ते आहे जनावरांचं इस्पितळ. ते आतून बघायचं असं माझ्या मनात खूप दिवसांपासून होतं. एकदा तो योग आला. कमानीच्या आत तर सहज प्रवेश मिळाला. उजवीकडं एक छोटीशी इमारत दिसते. हे बहुधा कार्यालय असावं. कार्यालयाच्या दाराशीच भिंतीवर एक मोठी तसबीर आहे. त्या तसबिरीत बैल, घोडा, कुत्रा, मांजर, शेळी अशी वेगवेगळ्या जनावरांची चित्रं आहेत. खाली एक छोटंसं पण मनाला भिडणारं वाक्य आहे, 'आम्हांला तुमची गरज आहे; तुम्हांला आम्ही हवे आहोत का ?'

माणसाच्या दयाबुद्धीला, करुणेला मुक्या प्राण्यांनी केलेलं ते आवाहन होतं. मला आत कुठंतरी हालवून सोडतं. आता मी कार्यालयात पाऊल टाकते. समोरच्या कपाटावर उदी रंगाचा एक गलेलठ्ठ बोका मजेत आपल्या मिशा साफ करत बसला आहे. मला बघताच तो कपाटावरून उडी मारतो आणि साहेबांच्या टेबलावर येऊन बसतो.

अ. कोण ते लिहा. (२)

i. इस्पितळात जाणारी -

ii. उदी रंगाचा -

आ. आकृती पूर्ण करा . (२)

i.

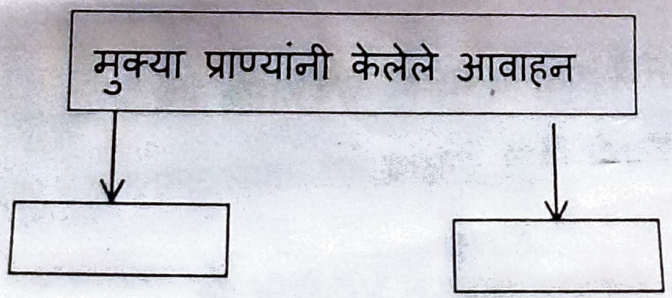

ii.

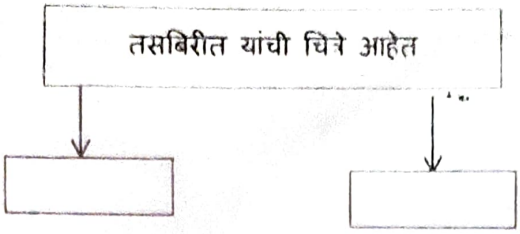

इ. 'सर्वच प्राणी माणसाच्या प्रेमासाठी भुकेलेले असतात' तुमच्या मते हे विधान बरोबर आहे का ते स्पष्ट करुन लिहा. (२)

प्र.२. खालील संवाद वाचून त्यावर आधारित दिलेल्या प्रश्नांची उत्तरे लिहा. (६)

(शाळेच्या मधल्या सुट्टीमध्ये नेहा व सायली या दोन मैत्रिणींमधील हा संवाद)

नेहा : सायली, स्वातंत्र्यदिन - प्रजासत्ताक दिन या शब्दांमधील 'दिन' शब्दाचा अर्थ 'दिवस' असा आहे, हो ना ग ?

सायली: हो.... असाच आहे. का ग ?

नेहा: अगं, मागच्या धड्यात हा शब्द आला होता, तेव्हा बाईंनी या शब्दाचा अर्थ सांगितला होता 'गरीब' !

सायली: दोन्ही शब्द नीट बघितलेस का तू? कसे लिहिले आहेत ते ?

नेहा : आपण आता पुस्तकातच बघूया. शब्द कसा लिहिलाय ते.....

सायली: हं. हा बघ मागचा धडा.... आणि हा शब्द 'दीन'!

नेहा : अरे हो, शब्द एकच असला, तरी दोन्ही शब्द लिहिण्यात फरक आहे.

सायली : बरोबर! 'दीन' शब्दात 'दी' दीर्घ आहे. 'दीन' म्हणजे गरीब.

'दिन' शब्दात 'दि' न्हस्व आहे. 'दिन' म्हणजे दिवस.

नेहा : शब्दांची किती गंमत आहे ना ! अक्षरांत वरवर साम्य आहे; पण लेखनातल्या फरकामुळे अर्थात केवढा फरक !

सायली : आपण दोघीजणी असे नवीन शब्द आणि त्याचे विविध अर्थ रोज 'समजून घेऊया.

नेहा : अगं पण कसे ? आपल्याला सारखे आपल्या बाईंकडे जावे लागेल अर्थ विचारायला!

सायली: अगं नाही. मला माहीत आहे त्याची गंमत. शब्दांचे अर्थ आपले आपण कसे शोधायचे ते मी तुला दाखवते.

अ.वरील संवादात प्रत्यक्ष किती व्यक्ती सहभागी आहेत ? (१)

आ. खाली दिलेला शब्द वापरून दोन वेगवेगळे अर्थाची स्वतंत्र वाक्य लिहा. (२)

i. दिन- ii. दीन -

इ. नवीन शब्द व त्याचे विविध अर्थ समजून घेण्यासाठी तुम्ही कशा कशाची मदत घ्याल ते लिहा .(३)

प्र. ३. अ. खालील कविता वाचा व त्या खाली दिलेल्या प्रश्नांची उत्तरे लिहा. (६)

या सृष्टीचे मंजुळ गाणे
जगणे मजला शिकवून गेले,
झिलमिलणारे चंद्र चांदणे
जगणे मजला शिकवून गेले!

भरकटलेल्या जगात नाही
संस्कारांची जाण कुणाला,
तुळशीवरल्या त्या पणतीचे
जळणे मजला शिकवून गेले !

प्रेम काय ते कुणा न ठावे
नदी सागरा जीव का लावे ?
स्वैर होऊनी नदीचे पळणे
जगणे मजला शिकवून गेले !

बुलंद तरीही असे हौसले
पिल्लासाठी किती सोसले,
चिवचिवणाऱ्या चोचीमधले
दाणे मजला शिकवून गेले !
सागराची अथांगता अन्
ही वृक्षाची स्थितप्रज्ञता,
दुसऱ्यासाठी घाव सोसणे
जगणे मजला शिकवून गेले !

अ . कवितेच्या आधारे खालील तक्ता पूर्ण करा. (२)

क्रमांक	कवीला जगविने शिकवणारे घटक	या घटकापासून कवी काय शिकले
अ	चंद्र , चांदणे	
आ	पणती	
इ	नदी	
ई	सागर	

आ . 'दुसऱ्यासाठी घाव सोसणे' या ओळीतील तुम्हांला कळलेला अर्थ लिहा . (२)

इ . 'जीवन गाणे' या कवितेचा तुम्हांला समजलेला अर्थ लिहा . (२)

प्र.३. आ. पत्रलेखन - (५)

मा. विभागीय अधिकारी, महाराष्ट्र राज्य विद्युत मंडळ, ठाणे विभाग	← रहिवाशी या नात्याने पत्र →	अनियमित व वारंवार खंडीत होणाऱ्या वीज पुरवठ्याबाबत तक्रार पत्र

प्र. ४. 'तुमच्या परीसरात संगणक प्रशिक्षण केंद्र सुरु होणार आहे.' या विषयावर जाहिरात तयार करा. (५)

प्र.५. सूचनेनुसार कृती करा. (४)

अ. 'बे' हा उपसर्ग लावून दोन शब्द तयार करा व लिहा. (२)

आ. खालील म्हण पूर्ण करा. व लिहा. (१)

मूर्ती लहान पण .....

इ. खालील वाक्यातील काळ ओळखा . (१)

i आमची बैलगाडी जात आहे

प्र. ६. खालील बातमीचे वाचन करुन त्या खाली दिलेल्या प्रश्नांची उत्तरे लिहा. (५)

आमिर खानचा होणार पालिकेकडून सन्मान

सोलापूर : लोक चळवळीच्या माध्यमातून महाराष्ट्राला दुष्काळमुक्त करण्यासाठी अभिनेता आमिर खान यांनी पाणी फाऊंडेशनच्या माध्यमातून सुरू केलेल्या पाणी बचतीच्या उपक्रमाची दखल घेत महापालिकेतर्फे मानपत्र देऊन यथोचित गौरव करण्याचा प्रस्ताव २५ मे रोजी होणाऱ्या महापालिकेच्या सभेत देण्यात आला आहे. अभिनेता अमीर खानने पाणी फाऊंडेशनच्या माध्यमातून राज्यातील शेकडो गावांसाठी जलमित्र म्हणून नोंदणी सुरू केले आहे. या माध्यमातून सुरू केलेल्या वॉटरकप उपक्रमास मोठ्या प्रमाणावर प्रतिसाद मिळत आहे. सोलापूर जिल्ह्यातही गेली दोन वर्षे ही चळवळ वेगाने वाढत आहे. उत्तर सोलापूर तालुक्यातील नागरिकांना प्रोत्साहन देण्यासाठी आमिर खान यांनी पत्नीसह श्रमदानात सहभाग नोंदविला.

अ .कोण ते लिहा .

i. सन्मान करणारी संस्था

ii. चळवळ वेगाने वाढणारे स्थान (२)

आ . उत्तर लिहा.

i. आमिर खानने सुरू केलेला उपक्रम -

ii. पाणी फाउंडेशन ने सुरु केलेल्या नाव नोंदणीचा विषय- (३)

iii. पाणी फाऊंडेशनच्या कार्याचे उद्दिष्ट कोणते आहे ?

प्र .७. खाली दिलेल्या मुद्द्यांच्या आधारे 'माझा आवडता खेळ' या विषयावर दहा ते बारा ओळी निबंध लिहा .

मुद्दे - तो कसा खेळतात - खेळात मिळणारा आनंद - तो खेळ का आवडतो ? - तुमचे प्रेरणास्थान - कौशल्य कसे वाढवणार ? (५)

प्र. ८. सूचनेवर आधारित कृती करा .

अ . खालील वाक्यांचा प्रकार ओळखा. (६)

i .आपण गिर्यारोहणाला का निघालो आहोत ? (२)

ii . वाहवा, काय सुंदर देखावा आहे हा !

आ . खालील वाक्यांत योग्य विरामचिन्हे वापरून ती वाक्ये पुन्हा लिहा . (२)

i . अरे गरम गरम वडे खाऊ नयेत

ii . प्रिय उद्धव मेघा राधा व जानवी अनेक आशीर्वाद

इ . खालील वाक्य शुद्ध स्वरूपात लिहा . (२)

i .संतत परिश्रम करूनच मि विजेता खेळाडु होऊ शकलो .

ii .ज्येष्ट महिना सुरू झाला कि पावसाचे वेध लागतात .

ई . खालील वाक्यप्रचारांचा अर्थ सांगून वाक्यांत उपयोग करा . (२)

i .हैराण होणे - ii . काळजाला घरे पडणे -